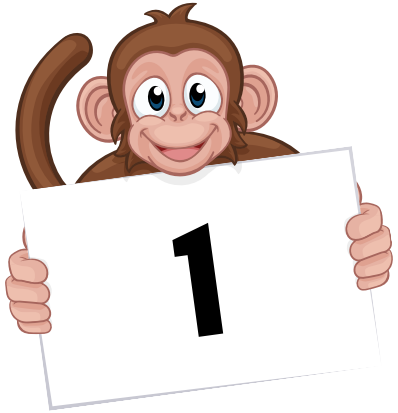

1

UNO

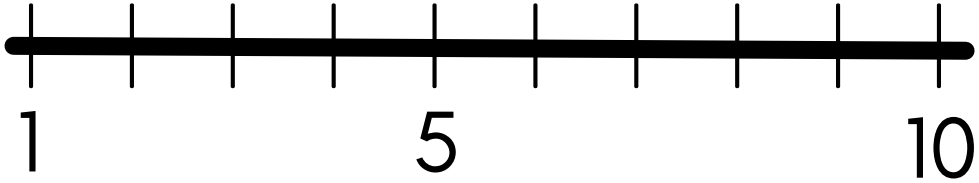

CERCHIA DOVE SI TROVA IL NUMERO

SCRIVI I NUMERI PRIMA E DOPO

..... 1 .....

SCRIVI IL NUMERO MANCANTE CHE SOMMATO DÀ 1

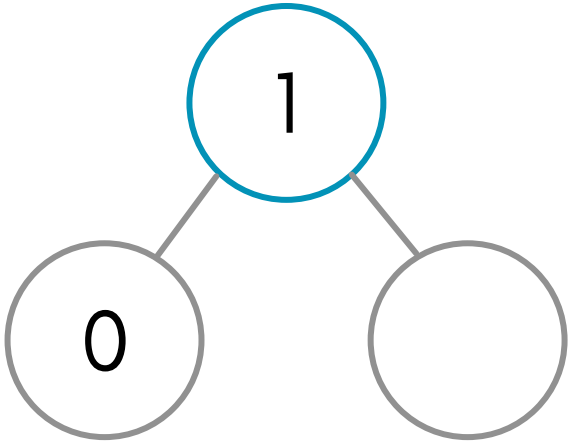

COLORA I QUADRETTI CHE RAPPRESENTANO IL NUMERO

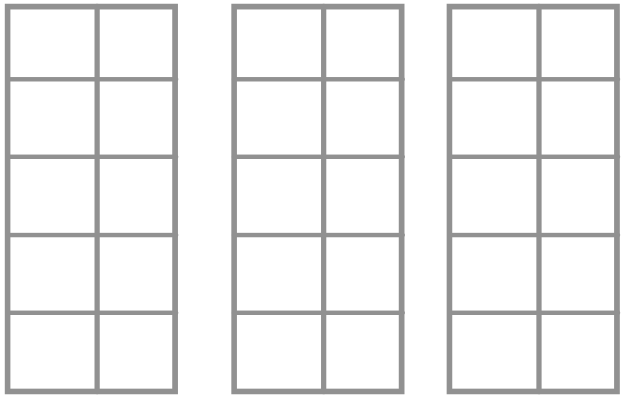

COLORA I QUADRETTI CHE RAPPRESENTANO IL NUMERO

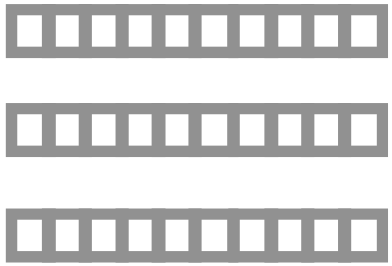

HOMEMADEMAMMA

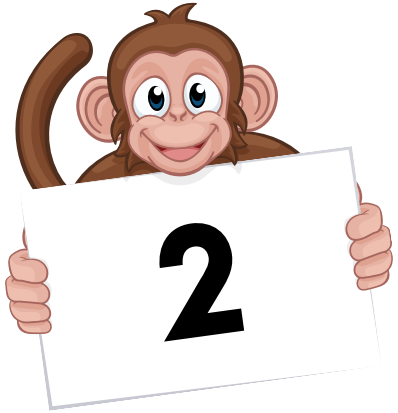

2

DUE

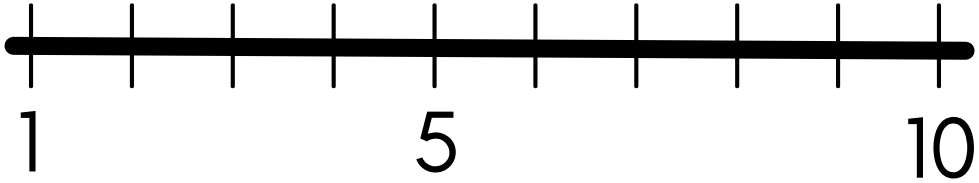

CERCHIA DOVE SI TROVA IL NUMERO

SCRIVI I NUMERI PRIMA E DOPO

..... 2 .....

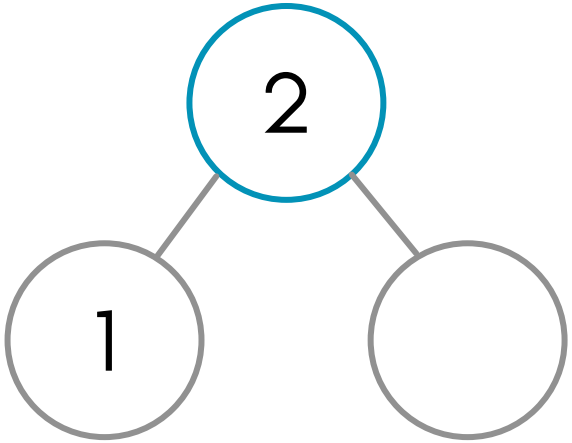

SCRIVI IL NUMERO MANCANTE
CHE SOMMATO DÀ 2

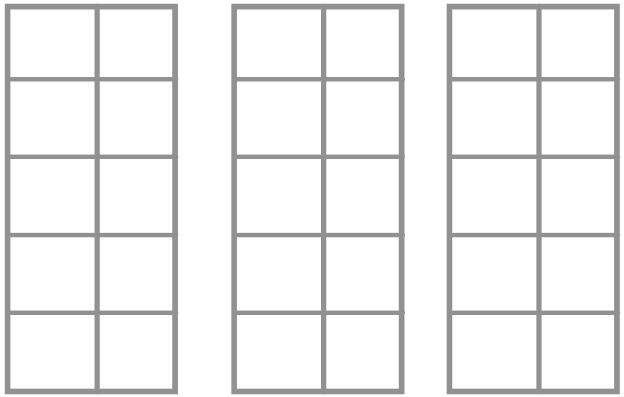

COLORA I QUADRETTI CHE
RAPPRESENTANO IL NUMERO

COLORA I QUADRETTI CHE
RAPPRESENTANO IL NUMERO

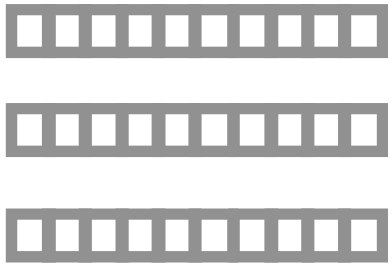

HOMEMADEMAMMA

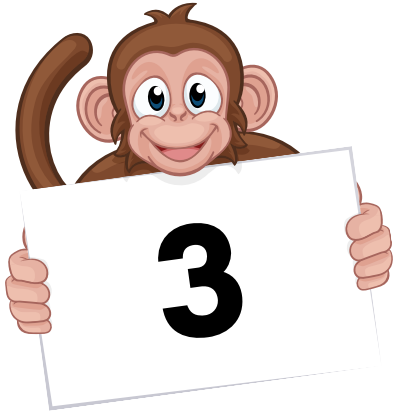

3

TRE

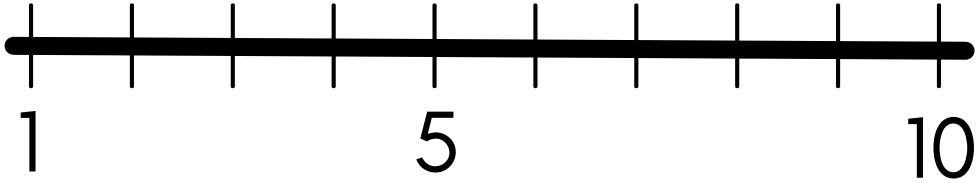

CERCHIA DOVE SI TROVA IL NUMERO

SCRIVI I NUMERI PRIMA E DOPO

3

SCRIVI IL NUMERO MANCANTE CHE SOMMATO DÀ 3

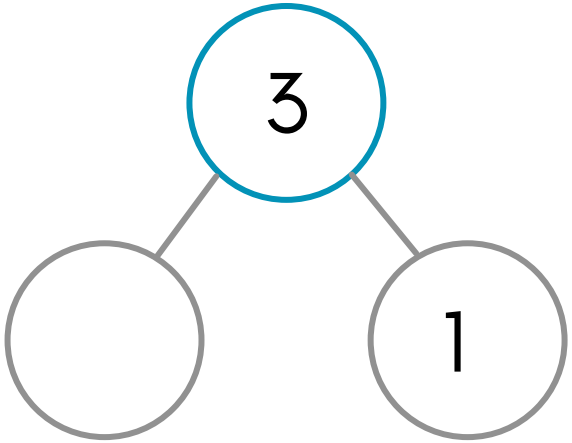

COLORA I QUADRETTI CHE RAPPRESENTANO IL NUMERO

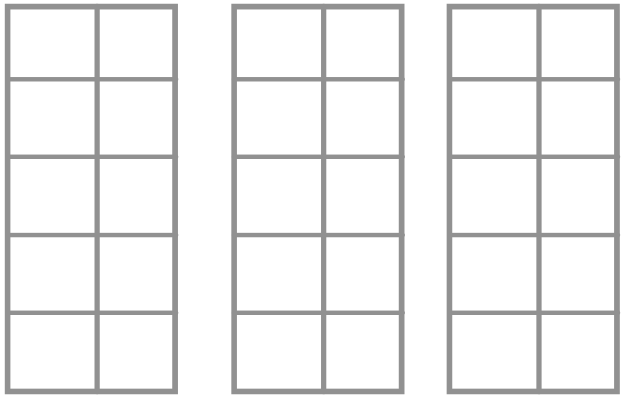

COLORA I QUADRETTI CHE RAPPRESENTANO IL NUMERO

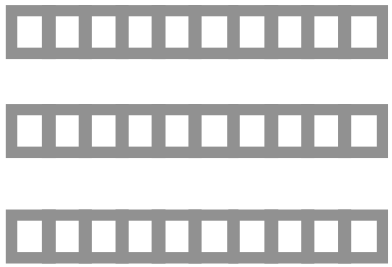

HOMEMADEMAMMA

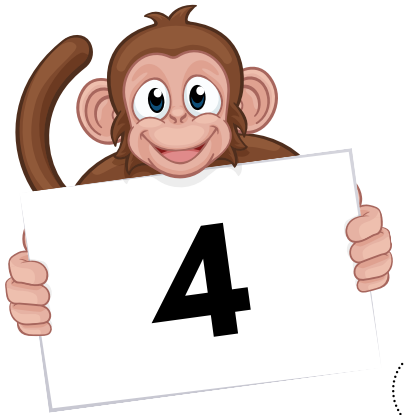

4

QUATTRO

CERCHIA DOVE SI TROVA IL NUMERO

1 5 10

SCRIVI I NUMERI PRIMA E DOPO

4

SCRIVI IL NUMERO MANCANTE
CHE SOMMATO DÀ 4

4

2

COLORA I QUADRETTI CHE
RAPPRESENTANO IL NUMERO

COLORA I QUADRETTI CHE
RAPPRESENTANO IL NUMERO

HOMEMADEMAMMA

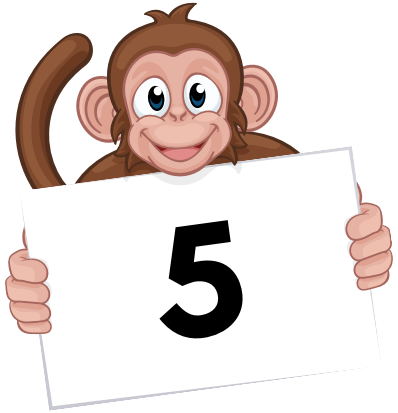

5

CINQUE

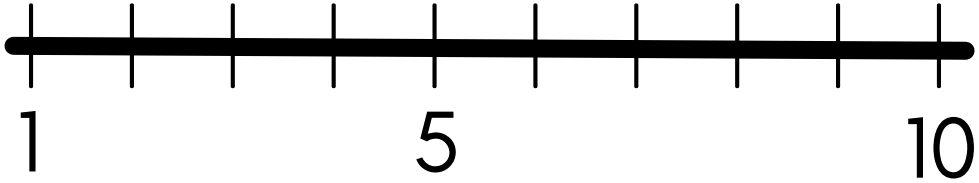

CERCHIA DOVE SI TROVA IL NUMERO

SCRIVI I NUMERI PRIMA E DOPO

..... 5 .....

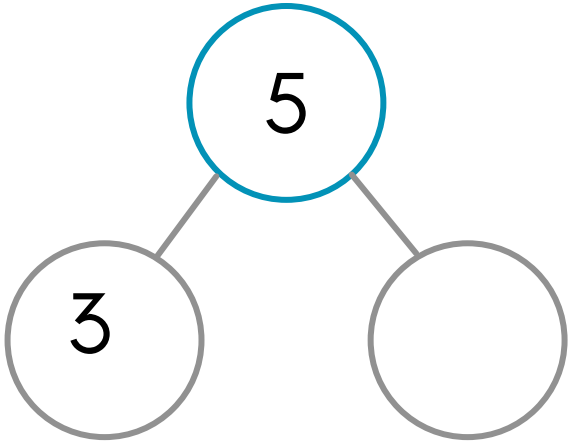

SCRIVI IL NUMERO MANCANTE
CHE SOMMATO DÀ 5

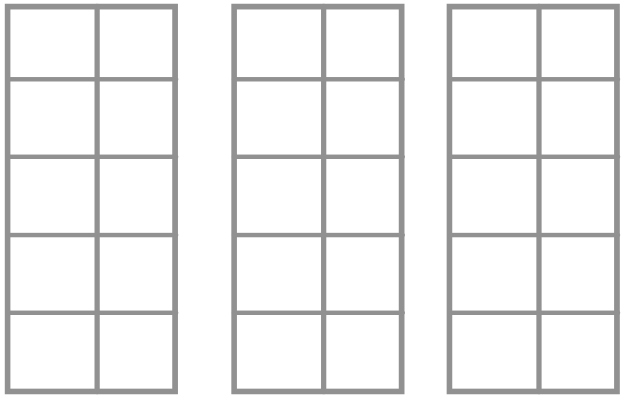

COLORA I QUADRETTI CHE
RAPPRESENTANO IL NUMERO

COLORA I QUADRETTI CHE
RAPPRESENTANO IL NUMERO

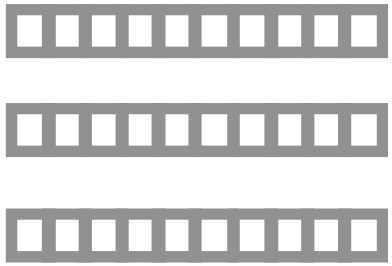

HOMEMADEMAMMA

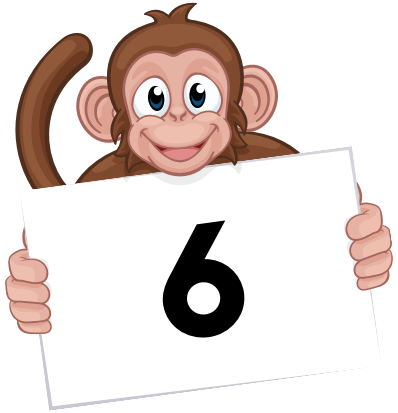

6

.....

SEI

.....

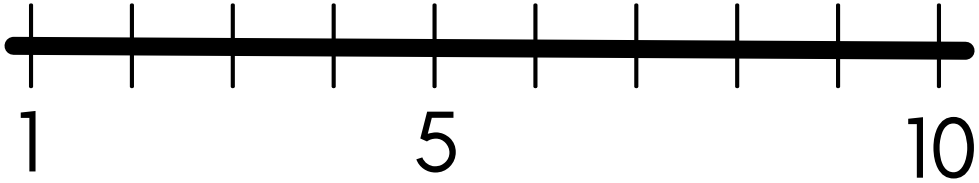

CERCHIA DOVE SI TROVA IL NUMERO

SCRIVI I NUMERI PRIMA E DOPO

..... 6 .....

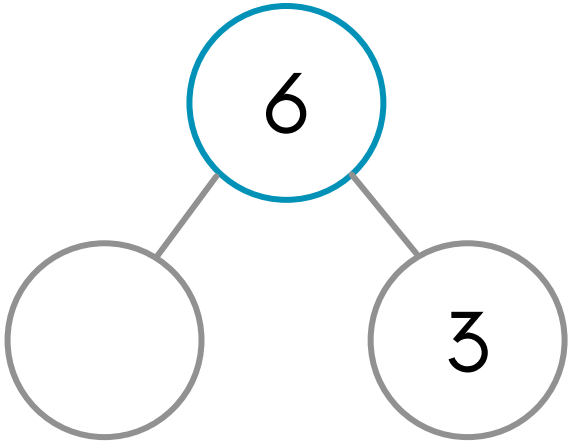

SCRIVI IL NUMERO MANCANTE
CHE SOMMATO DÀ 6

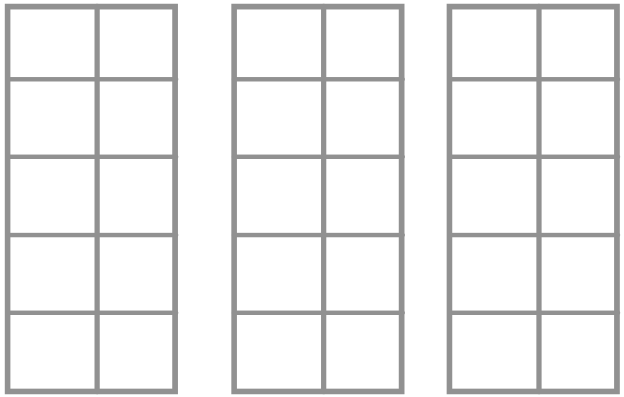

COLORA I QUADRETTI CHE
RAPPRESENTANO IL NUMERO

COLORA I QUADRETTI CHE
RAPPRESENTANO IL NUMERO

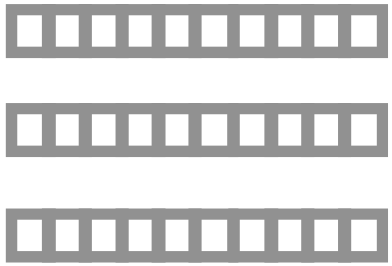

HOMEMADEMAMMA

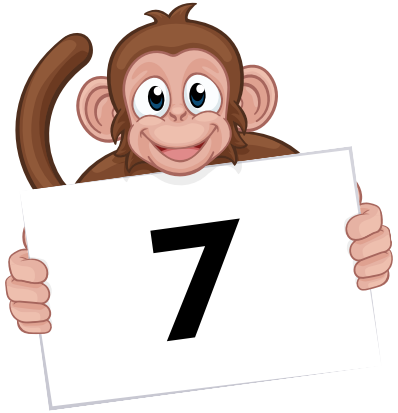

7

SETTE

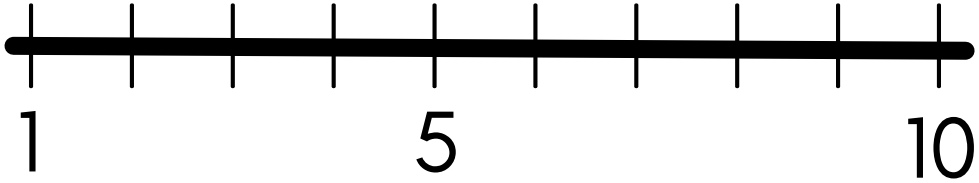

CERCHIA DOVE SI TROVA IL NUMERO

SCRIVI I NUMERI PRIMA E DOPO

7

SCRIVI IL NUMERO MANCANTE CHE SOMMATO DÀ 7

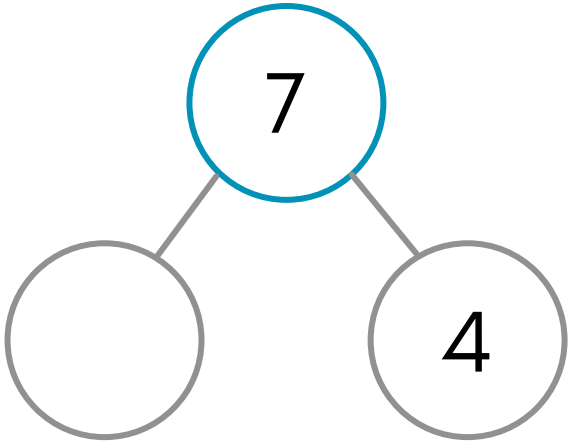

COLORA I QUADRETTI CHE RAPPRESENTANO IL NUMERO

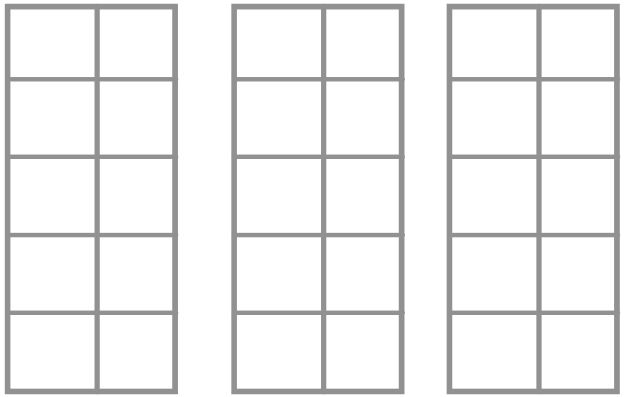

COLORA I QUADRETTI CHE RAPPRESENTANO IL NUMERO

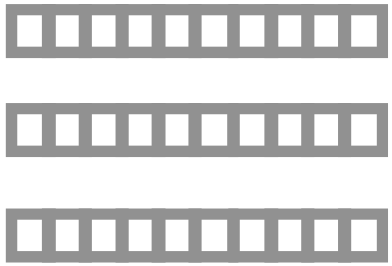

HOMEMADEMAMMA

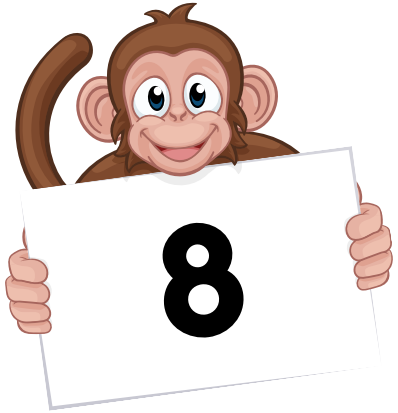

8

.....

OTTO

.....

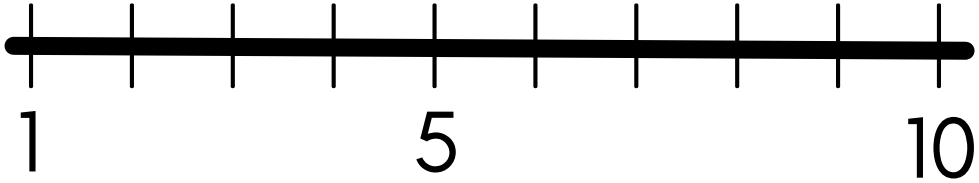

CERCHIA DOVE SI TROVA IL NUMERO

SCRIVI I NUMERI PRIMA E DOPO

..... 8 .....

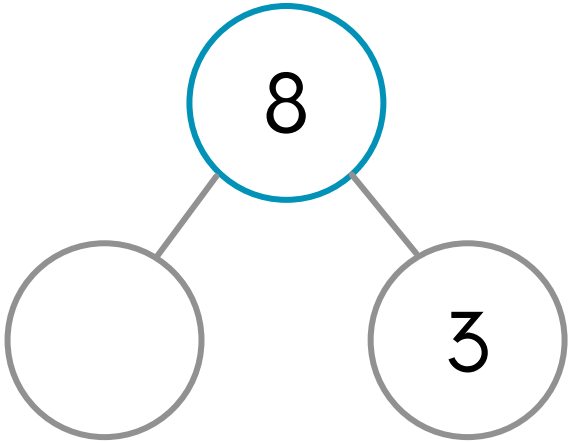

SCRIVI IL NUMERO MANCANTE
CHE SOMMATO DÀ 8

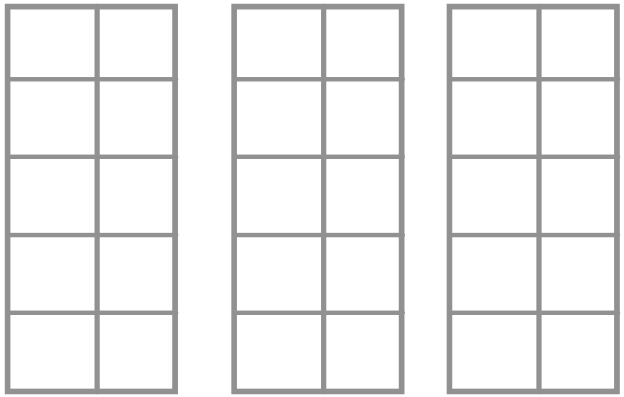

COLORA I QUADRETTI CHE
RAPPRESENTANO IL NUMERO

COLORA I QUADRETTI CHE
RAPPRESENTANO IL NUMERO

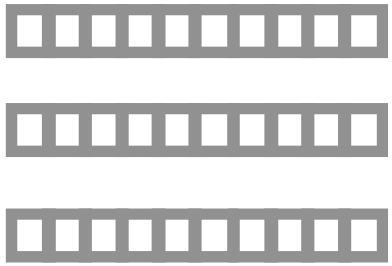

HOMEMADEMAMMA

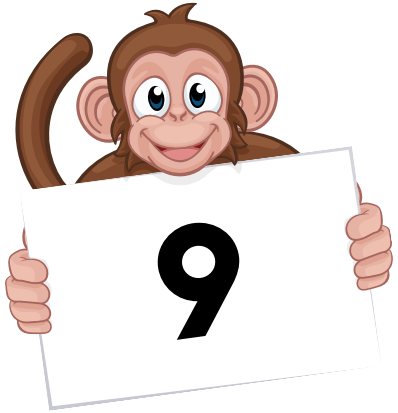

9

NOVE

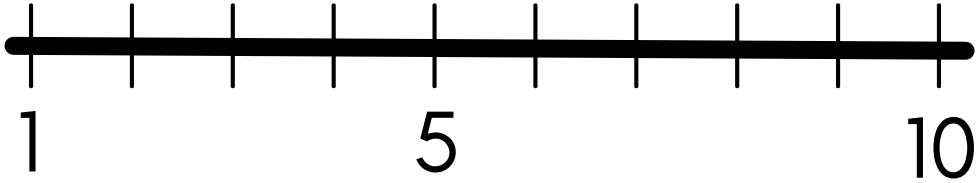

CERCHIA DOVE SI TROVA IL NUMERO

SCRIVI I NUMERI PRIMA E DOPO

9

SCRIVI IL NUMERO MANCANTE CHE SOMMATO DÀ 9

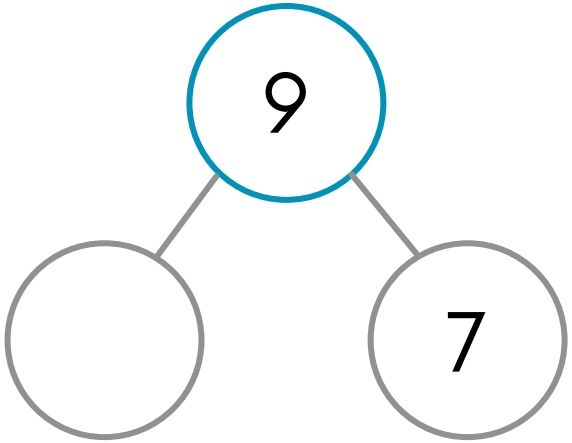

COLORA I QUADRETTI CHE RAPPRESENTANO IL NUMERO

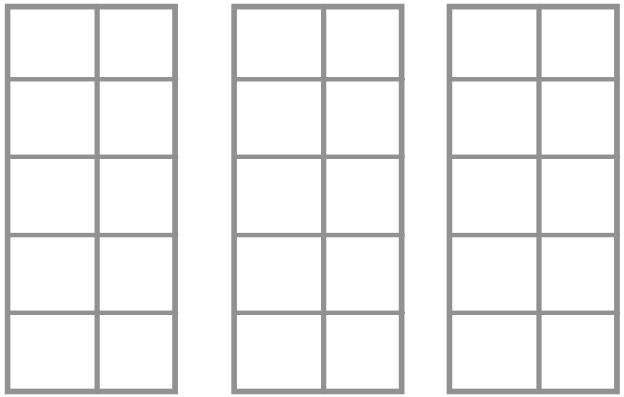

COLORA I QUADRETTI CHE RAPPRESENTANO IL NUMERO

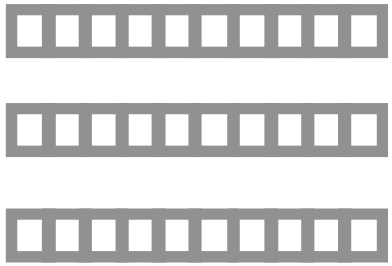

HOMEMADEMAMMA

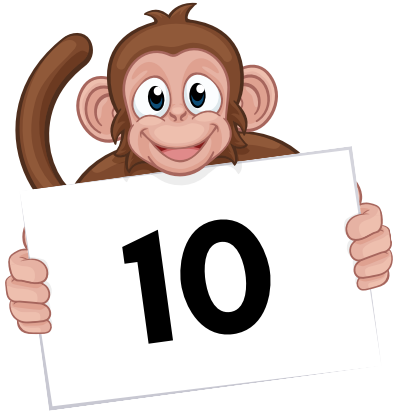

10

.....

DIECI

.....

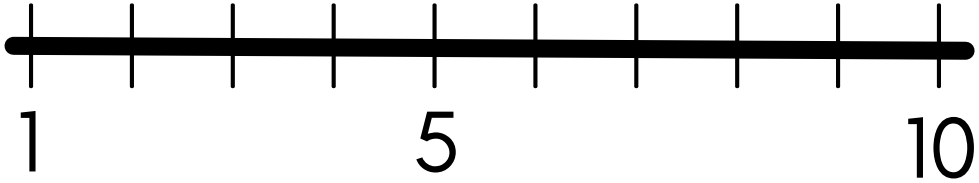

CERCHIA DOVE SI TROVA IL NUMERO

SCRIVI I NUMERI PRIMA E DOPO

..... 10 .....

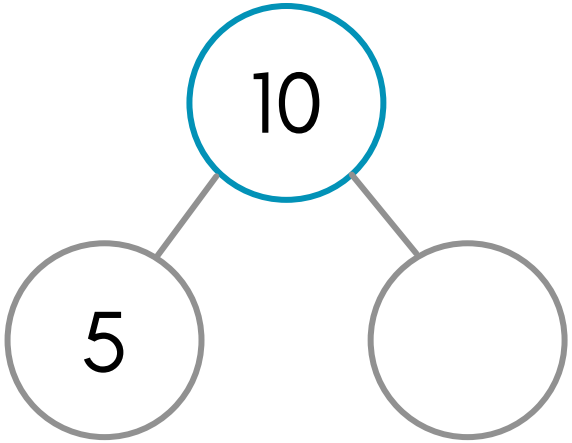

SCRIVI IL NUMERO MANCANTE
CHE SOMMATO DÀ 10

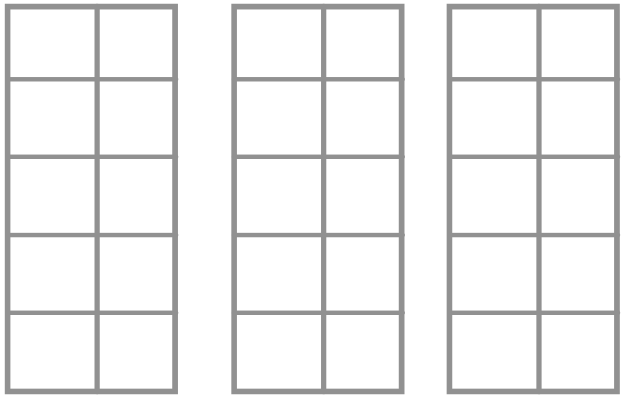

COLORA I QUADRETTI CHE
RAPPRESENTANO IL NUMERO

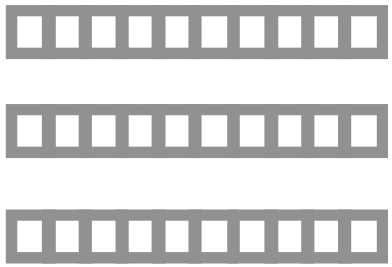

COLORA I QUADRETTI CHE
RAPPRESENTANO IL NUMERO

HOMEMADEMAMMA